Рисование масштабированных прямоугольников Имя:

Нарисуйте каждый прямоугольник в указанном масштабе и определите новые размеры.

1)

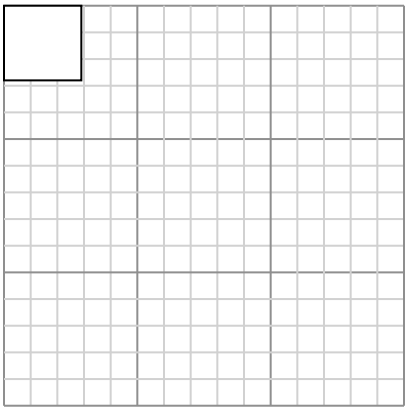

Прямоугольник ниже имеет размеры: 2.9 × 2.8

Создайте еще один прямоугольник, который масштабируется до 16, умноженного на размер текущего прямоугольника.

2)

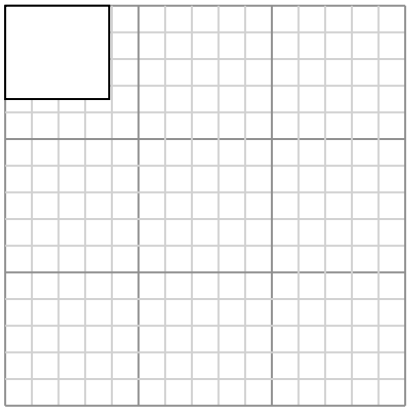

Прямоугольник ниже имеет размеры: 3.9 × 3.5

Создайте еще один прямоугольник, который масштабируется до 9, умноженного на размер текущего прямоугольника.

3)

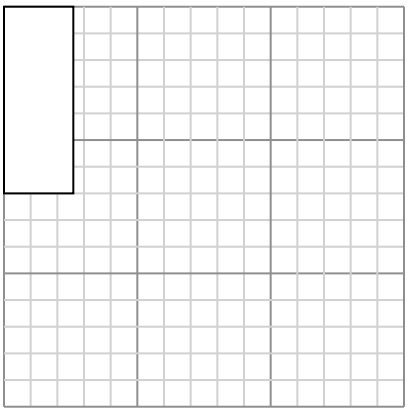

Прямоугольник ниже имеет размеры: 2.6 × 7

Создайте еще один прямоугольник, который масштабируется до 4, умноженного на размер текущего прямоугольника.

4)

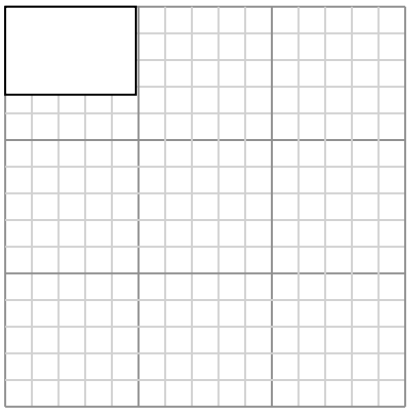

Прямоугольник ниже имеет размеры: 4.9 × 3.3

Создайте еще один прямоугольник, который масштабируется до 4, умноженного на размер текущего прямоугольника.

5)

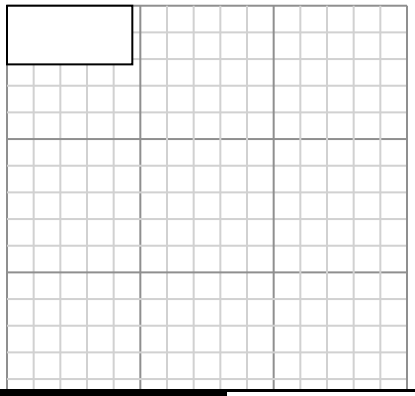

Прямоугольник ниже имеет размеры: 4.7 × 2.2

6)

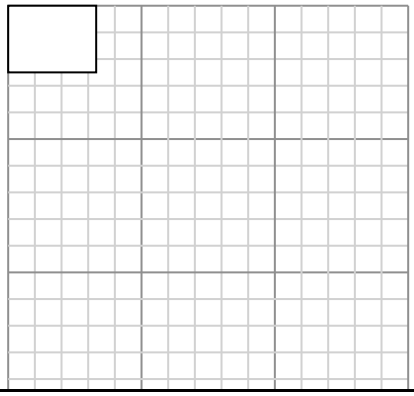

Прямоугольник ниже имеет размеры: 3.3 × 2.5

Ответы

1. _____
2. _____
3. _____
4. _____
5. _____
6. _____

1-6	83	67	50	33	17	0

Рисование масштабированных прямоугольников Имя: Ключ к правильным ответам

Нарисуйте каждый прямоугольник в указанном масштабе и определите новые размеры.

1)

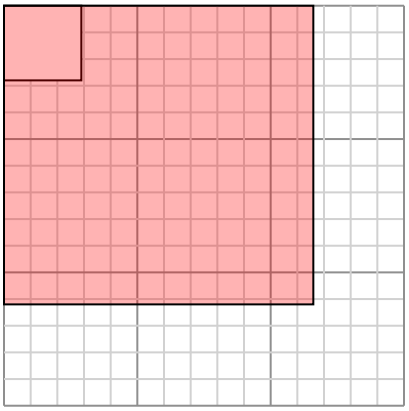

Прямоугольник ниже имеет размеры: 2.9 × 2.8

Создайте еще один прямоугольник, который масштабируется до 16, умноженного на размер текущего прямоугольника.

2)

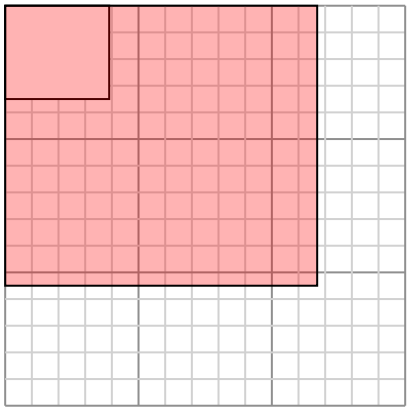

Прямоугольник ниже имеет размеры: 3.9 × 3.5

Создайте еще один прямоугольник, который масштабируется до 9, умноженного на размер текущего прямоугольника.

3)

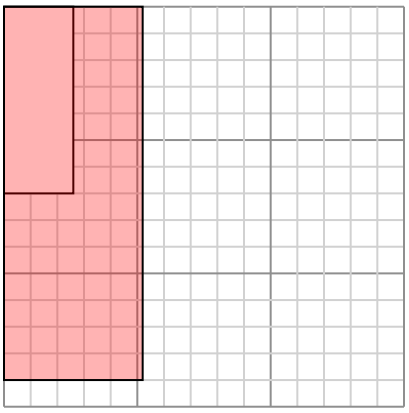

Прямоугольник ниже имеет размеры: 2.6 × 7

Создайте еще один прямоугольник, который масштабируется до 4, умноженного на размер текущего прямоугольника.

4)

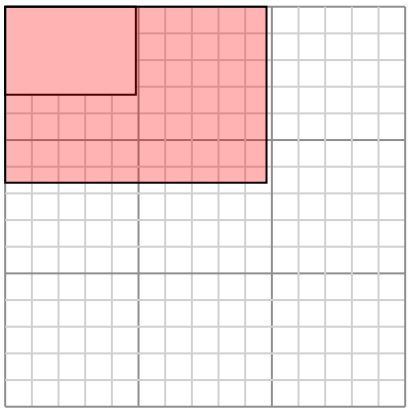

Прямоугольник ниже имеет размеры: 4.9 × 3.3

Создайте еще один прямоугольник, который масштабируется до 4, умноженного на размер текущего прямоугольника.

5)

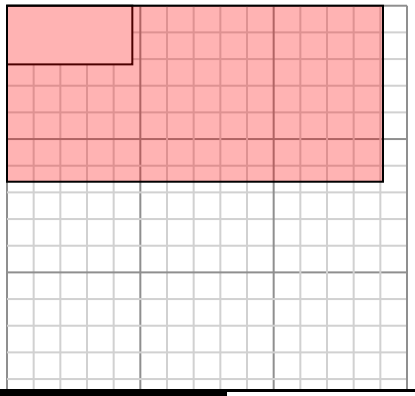

Прямоугольник ниже имеет размеры: 4.7 × 2.2

6)

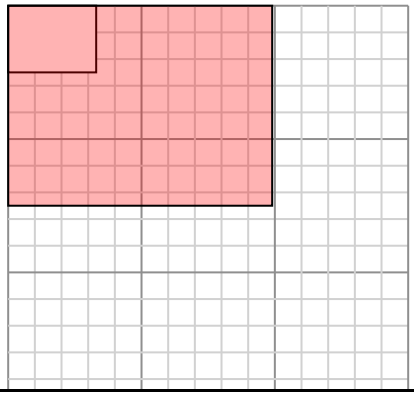

Прямоугольник ниже имеет размеры: 3.3 × 2.5

Ответы

1. 11,6×11,2
2. 11,7×10,5
3. 5,2×14
4. 9,8×6,6
5. 14,1×6,6
6. 9,9×7,5

1-6	83	67	50	33	17	0