Нарисуйте каждый прямоугольник в указанном масштабе и определите новые размеры.

1)

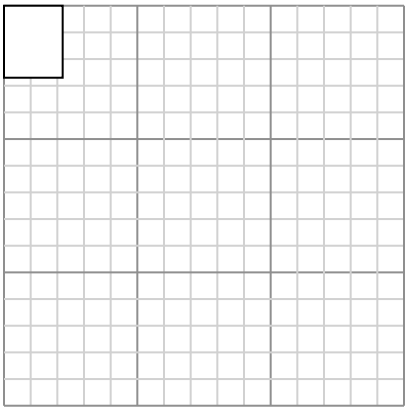

Прямоугольник ниже имеет размеры: 2.2 × 2.7

Создайте еще один прямоугольник, который масштабируется до 16, умноженного на размер текущего прямоугольника.

2)

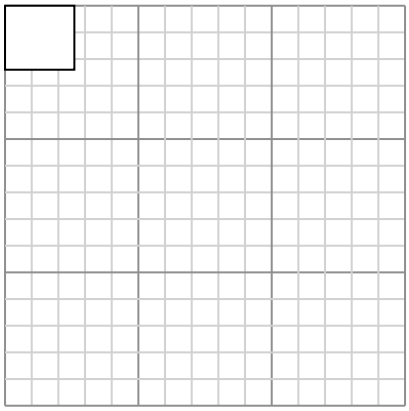

Прямоугольник ниже имеет размеры: 2.6 × 2.4

Создайте еще один прямоугольник, который масштабируется до 16, умноженного на размер текущего прямоугольника.

3)

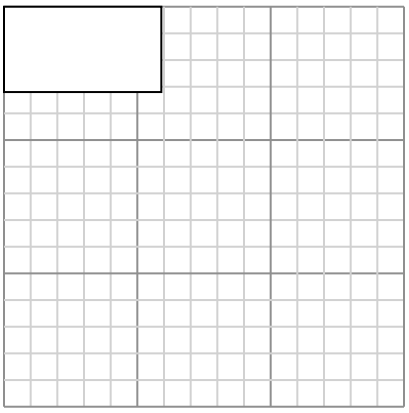

Прямоугольник ниже имеет размеры: 5.9 × 3.2

Создайте еще один прямоугольник, который масштабируется до 4, умноженного на размер текущего прямоугольника.

4)

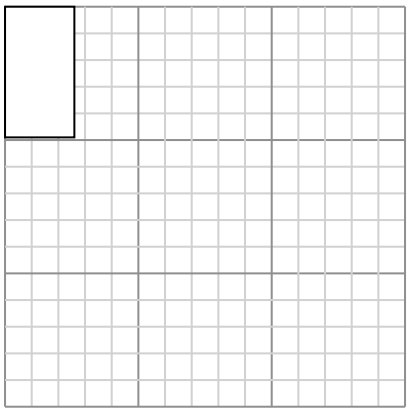

Прямоугольник ниже имеет размеры: 2.6 × 4.9

Создайте еще один прямоугольник, который масштабируется до 9, умноженного на размер текущего прямоугольника.

5)

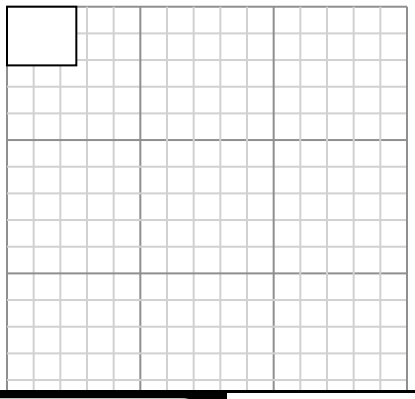

Прямоугольник ниже имеет размеры: 2.6 × 2.2

6)

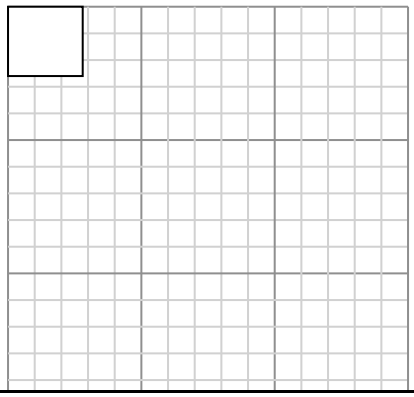

Прямоугольник ниже имеет размеры: 2.8 × 2.6

Ответы

1. _____
2. _____
3. _____
4. _____
5. _____
6. _____

1-6	83	67	50	33	17	0

Рисование масштабированных прямоугольников Имя: Ключ к правильным ответам

Нарисуйте каждый прямоугольник в указанном масштабе и определите новые размеры.

1)

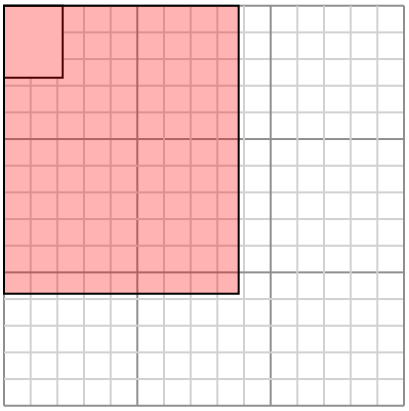

Прямоугольник ниже имеет размеры: 2.2 × 2.7

Создайте еще один прямоугольник, который масштабируется до 16, умноженного на размер текущего прямоугольника.

2)

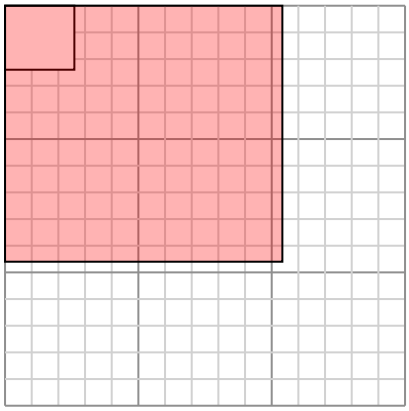

Прямоугольник ниже имеет размеры: 2.6 × 2.4

Создайте еще один прямоугольник, который масштабируется до 16, умноженного на размер текущего прямоугольника.

3)

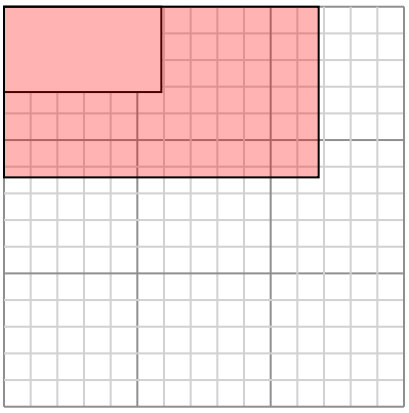

Прямоугольник ниже имеет размеры: 5.9 × 3.2

Создайте еще один прямоугольник, который масштабируется до 4, умноженного на размер текущего прямоугольника.

4)

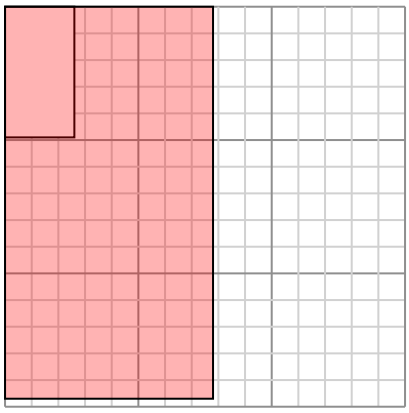

Прямоугольник ниже имеет размеры: 2.6 × 4.9

Создайте еще один прямоугольник, который масштабируется до 9, умноженного на размер текущего прямоугольника.

5)

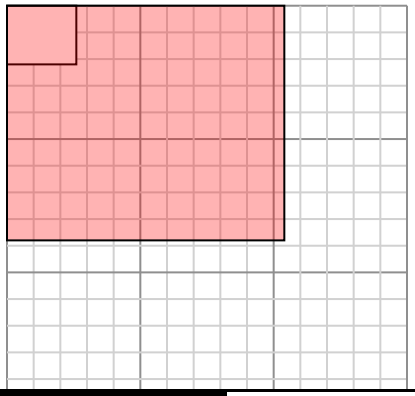

Прямоугольник ниже имеет размеры: 2.6 × 2.2

6)

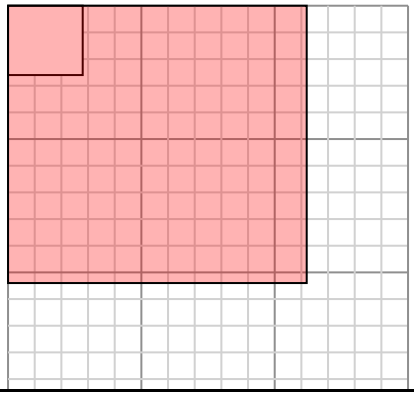

Прямоугольник ниже имеет размеры: 2.8 × 2.6

Ответы

1. 8,8×10,8
2. 10,4×9,6
3. 11,8×6,4
4. 7,8×14,7
5. 10,4×8,8
6. 11,2×10,4

1-6	83	67	50	33	17	0