Нахождение четного и нечетного (визуальное) Имя:

**Определите, является ли число фигур четным или нечетным.**

1) 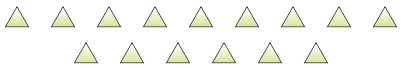

2) 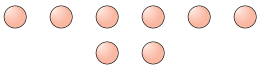

3) 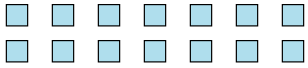

4) 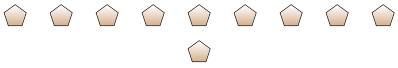

5) 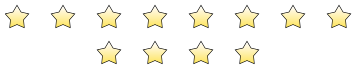

6) 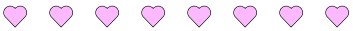

7) 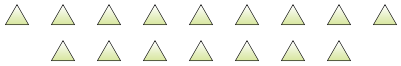

8) 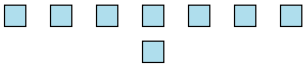

9) 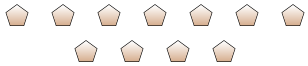

10) 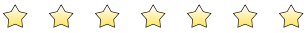

**Ответы**

1. _____
2. _____
3. _____
4. _____
5. _____
6. _____
7. _____
8. _____
9. _____
10. _____



| 1-10 | 90 | 80 | 70 | 60 | 50 | 40 | 30 | 20 | 10 | 0 |
|---|---|---|---|---|---|---|---|---|---|---|

Нахождение четного и нечетного (визуальное) Имя: Ключ к правильным ответам

**Определите, является ли число фигур четным или нечетным.**

**1)** 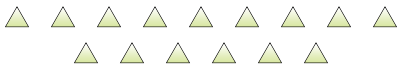

15

**2)** 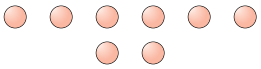

8

**3)** 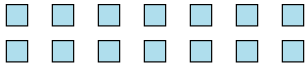

14

**4)** 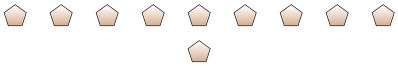

10

**5)** 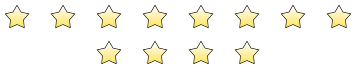

12

**6)** 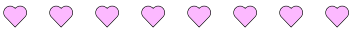

8

**7)** 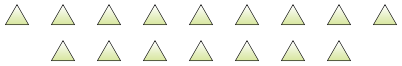

16

**8)** 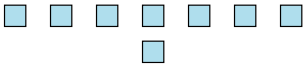

8

**9)** 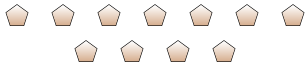

11

**10)** 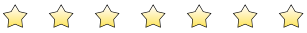

7

## Ответы

1. Нечетное
2. Четное
3. Четное
4. Четное
5. Четное
6. Четное
7. Четное
8. Четное
9. Нечетное
10. Нечетное



| 1-10 | 90 | 80 | 70 | 60 | 50 | 40 | 30 | 20 | 10 | 0 |
|---|---|---|---|---|---|---|---|---|---|---|