Заполнение числовой прямой Имя:

Заполните пропуски на числовой прямой. Инкремент каждой прямой равен 1.

1)

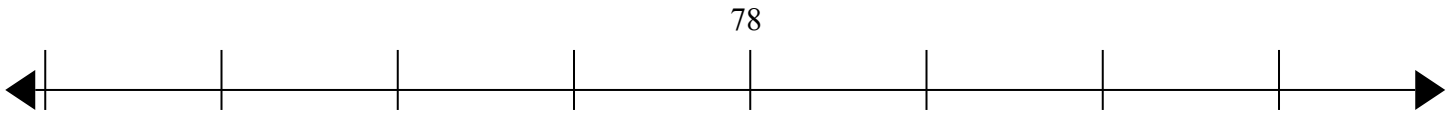

2)

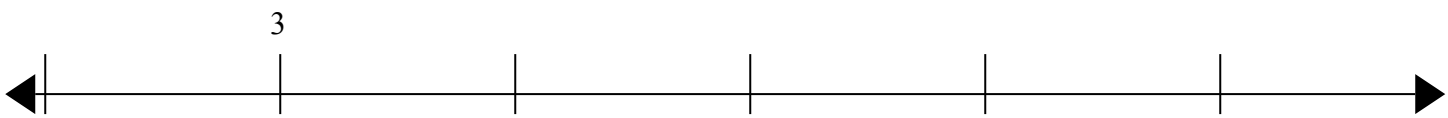

3)

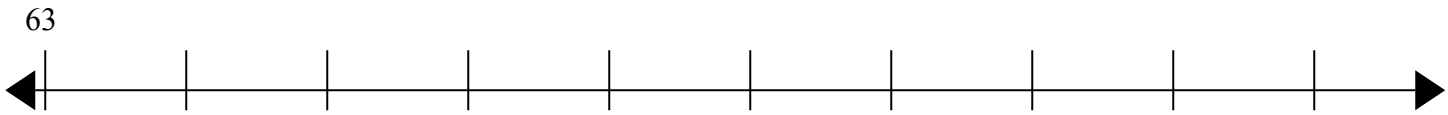

4)

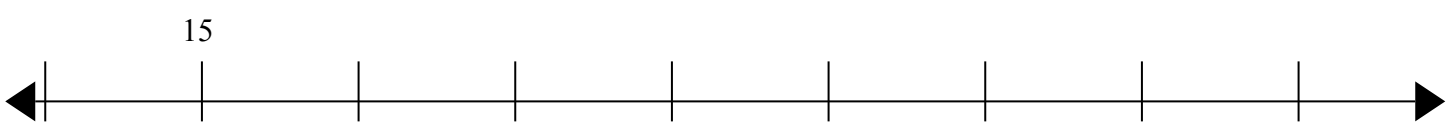

5)

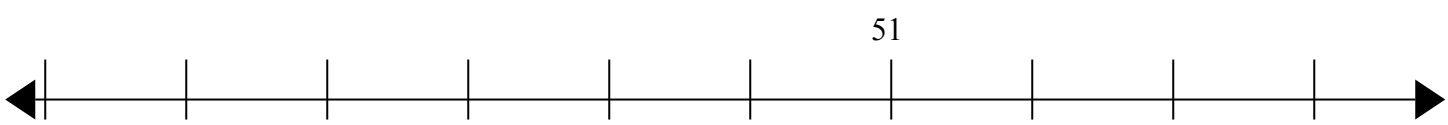

6)

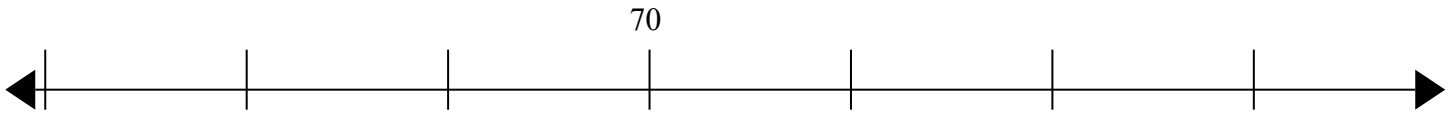

7)

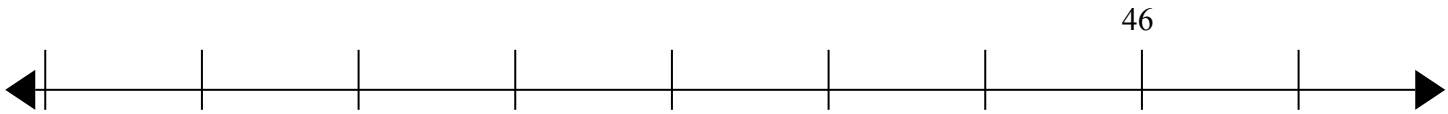

8)

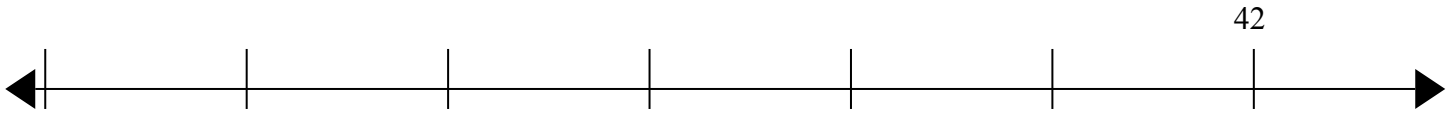

9)

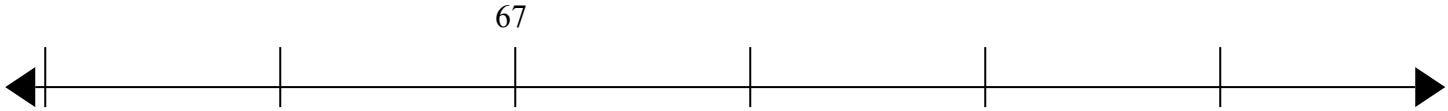

10)

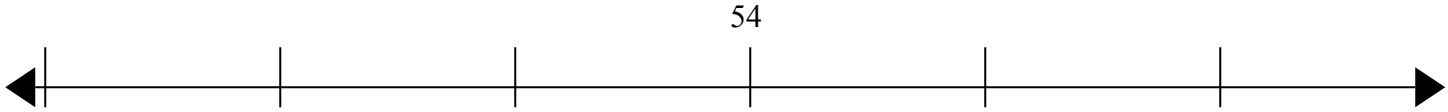

1-10	90	80	70	60	50	40	30	20	10	0

Заполнение числовой прямой Имя: **Ключ к правильным ответам**

Заполните пропуски на числовой прямой. Инкремент каждой прямой равен 1.

1) 74 75 76 77 78 79 80 81

2) 2 3 4 5 6 7

3) 63 64 65 66 67 68 69 70 71 72

4) 14 15 16 17 18 19 20 21 22

5) 45 46 47 48 49 50 51 52 53 54

6) 67 68 69 70 71 72 73

7) 39 40 41 42 43 44 45 46 47

8) 36 37 38 39 40 41 42

9) 65 66 67 68 69 70

10) 51 52 53 54 55 56

1-10	90	80	70	60	50	40	30	20	10	0